MEDIDAS DE LONGITUD LA REGLA

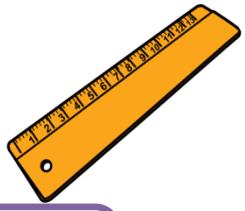

Con la regla medimos CENTÍMETROS . y se escribe cm

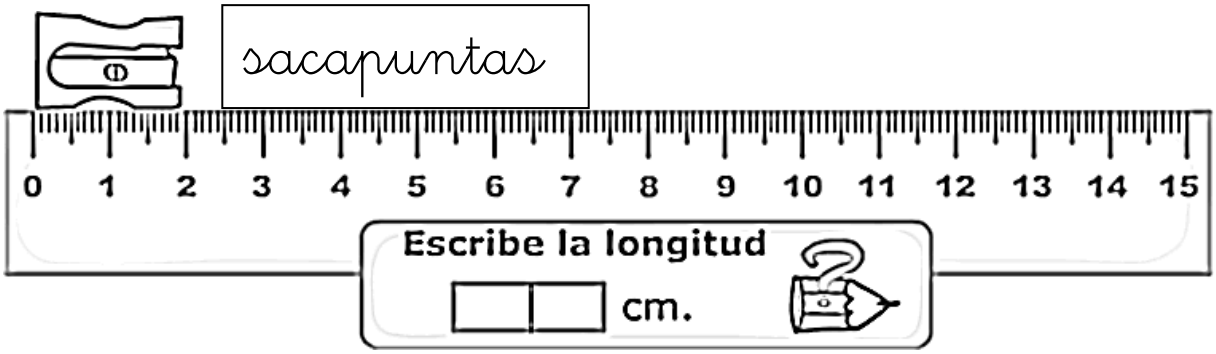

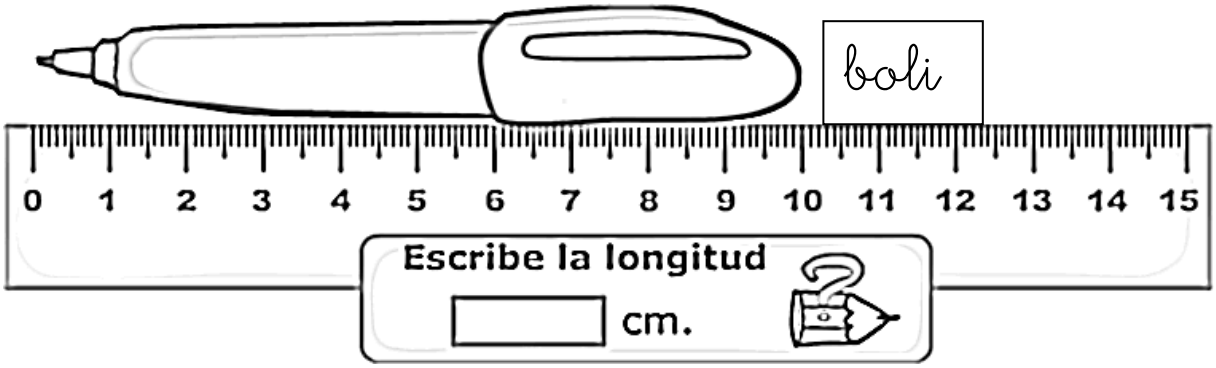

- Fíjate en lo que miden estos objetos y anota el resultado.

- Completa:

El 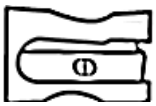 ..... mide ☐ centímetros.

El 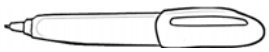 ..... mide ☐ centímetros

- Ahora vamos a comparar MAYOR QUE - MENOR QUE

El 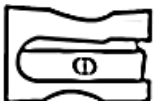 mide ..... que el 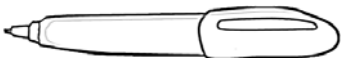

El 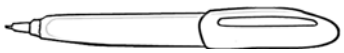 mide ..... que el 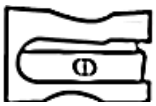

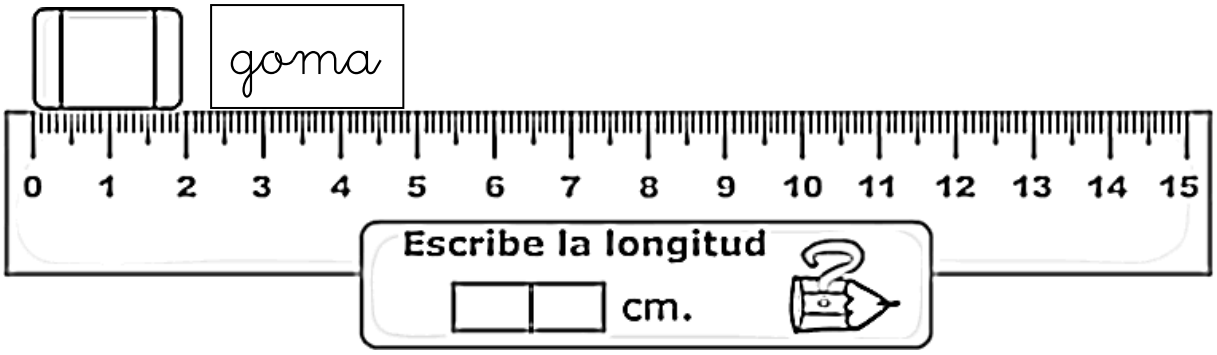

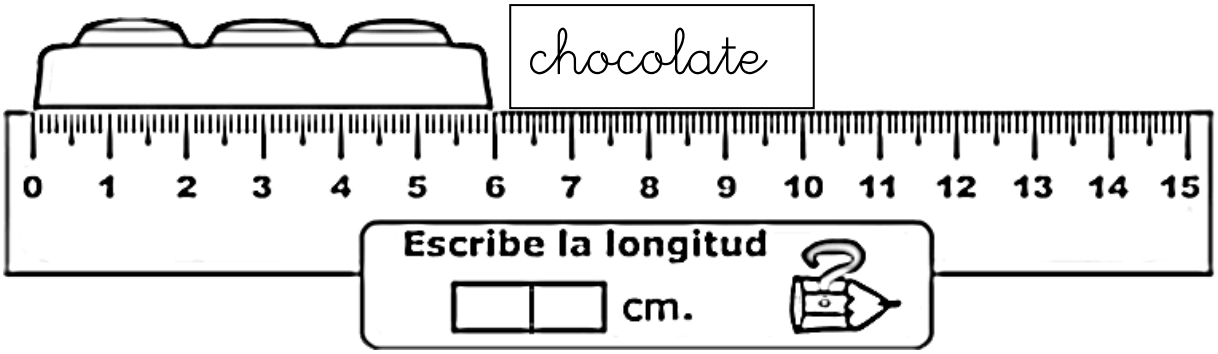

- Fíjate en lo que miden estos objetos y anota el resultado.

- Completa:

El ..... mide ..... cm.

La ..... mide ..... cm.

- Ahora vamos a comparar MAYOR QUE - MENOR QUE

El ..... mide ..... que la .....

La ..... mide ..... que el .....

El ..... y la ..... miden .....

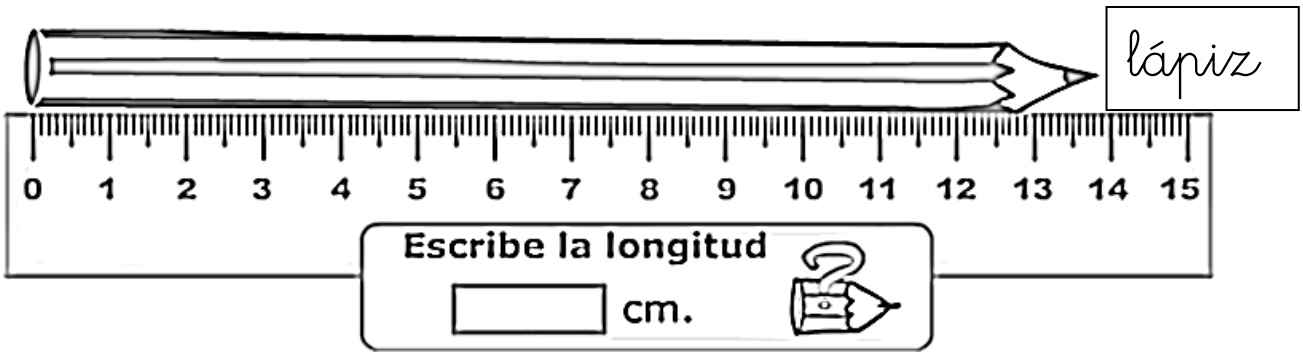

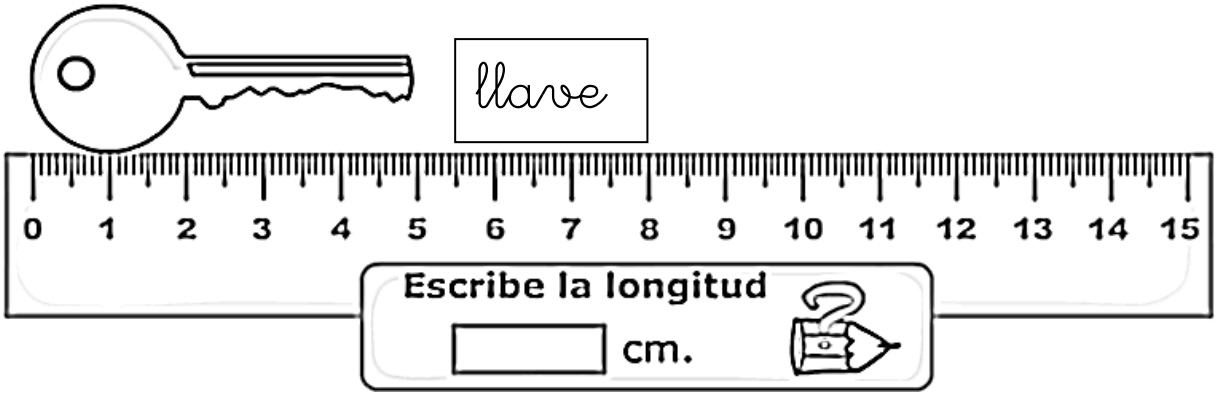

- Fíjate en lo que miden estos objetos y anota el resultado.

La 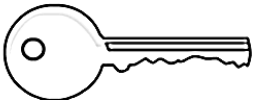 ..... mide ☐ cm.

La 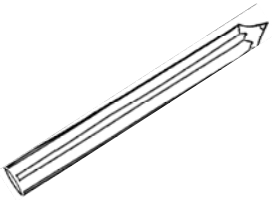 ..... mide ☐ cm.

- Ahora vamos a comparar MAYOR QUE - MENOR QUE

El 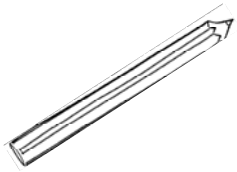 mide ..... que la 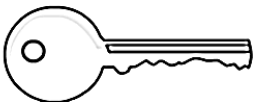

La 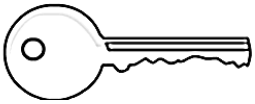 mide ..... que el 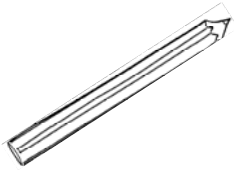

El 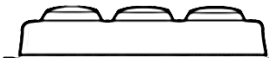 mide ..... que la 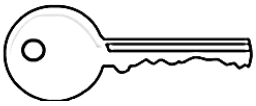