# MEDIDAS DE LONGITUD

## INSTRUMENTOS DE MEDIDA

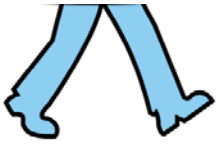

**pasos**

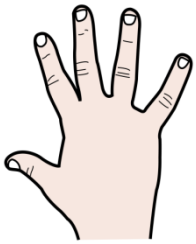

**palmo**

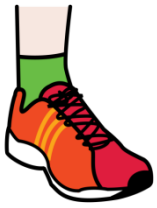

**pie**

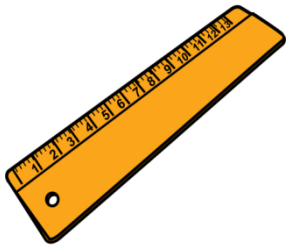

**regla**

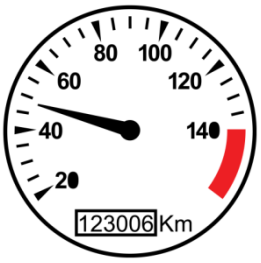


**cuentakilómetros**

Mide con los instrumentos de medida indicados y anota los resultados.

CON 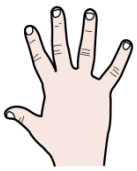 .....

- Mi 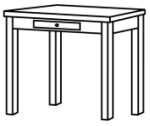 ..... mide ☐ palmos.
- Mi 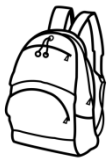 ..... mide ☐ palmos.

- Mi 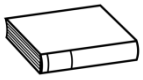 ..... mide ☐ palmos.
- Mi 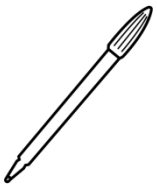 ..... mide ☐ palmos.
- Mi 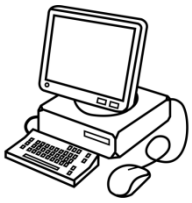 ..... mide ☐ palmos.

CON 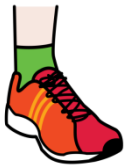 .....

- Mi 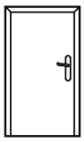 ..... mide ☐ pies
- Mi 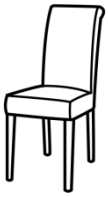 ..... mide ☐ pies
- Mi 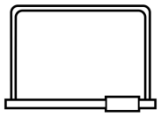 ..... mide ☐ pies

CON 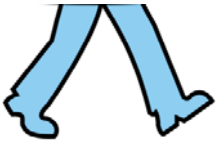 .....

- Mi 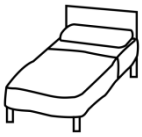 ..... mide ☐ pasos.
- Mi 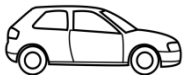 ..... mide ☐ pasos.

# PINTA TODOS LOS OBJETOS QUE MIDAN MENOS QUE

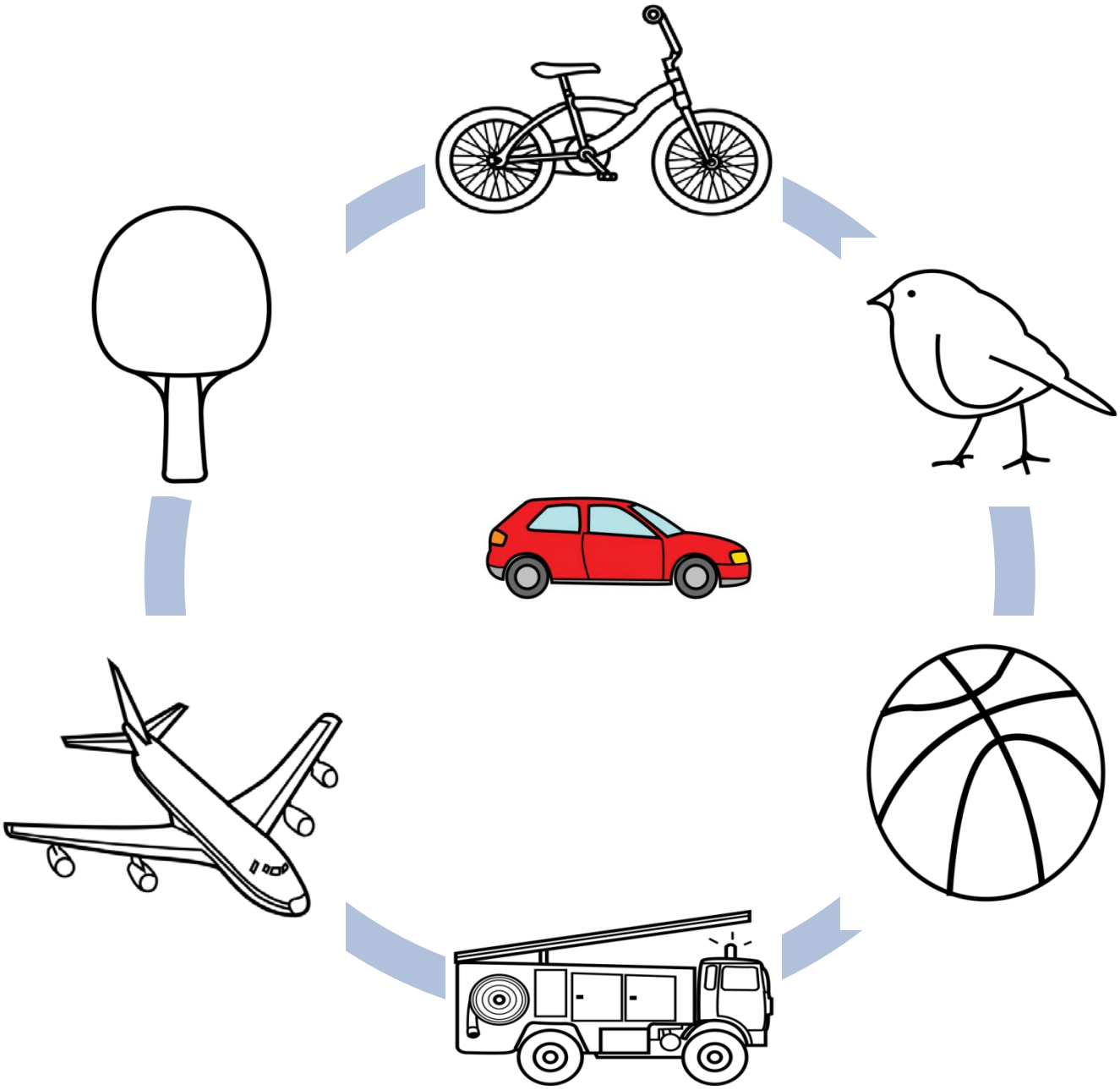

Anota aquí los objetos que has pintado

.....

.....

# PINTA TODOS LOS OBJETOS QUE MIDAN MÁS QUE

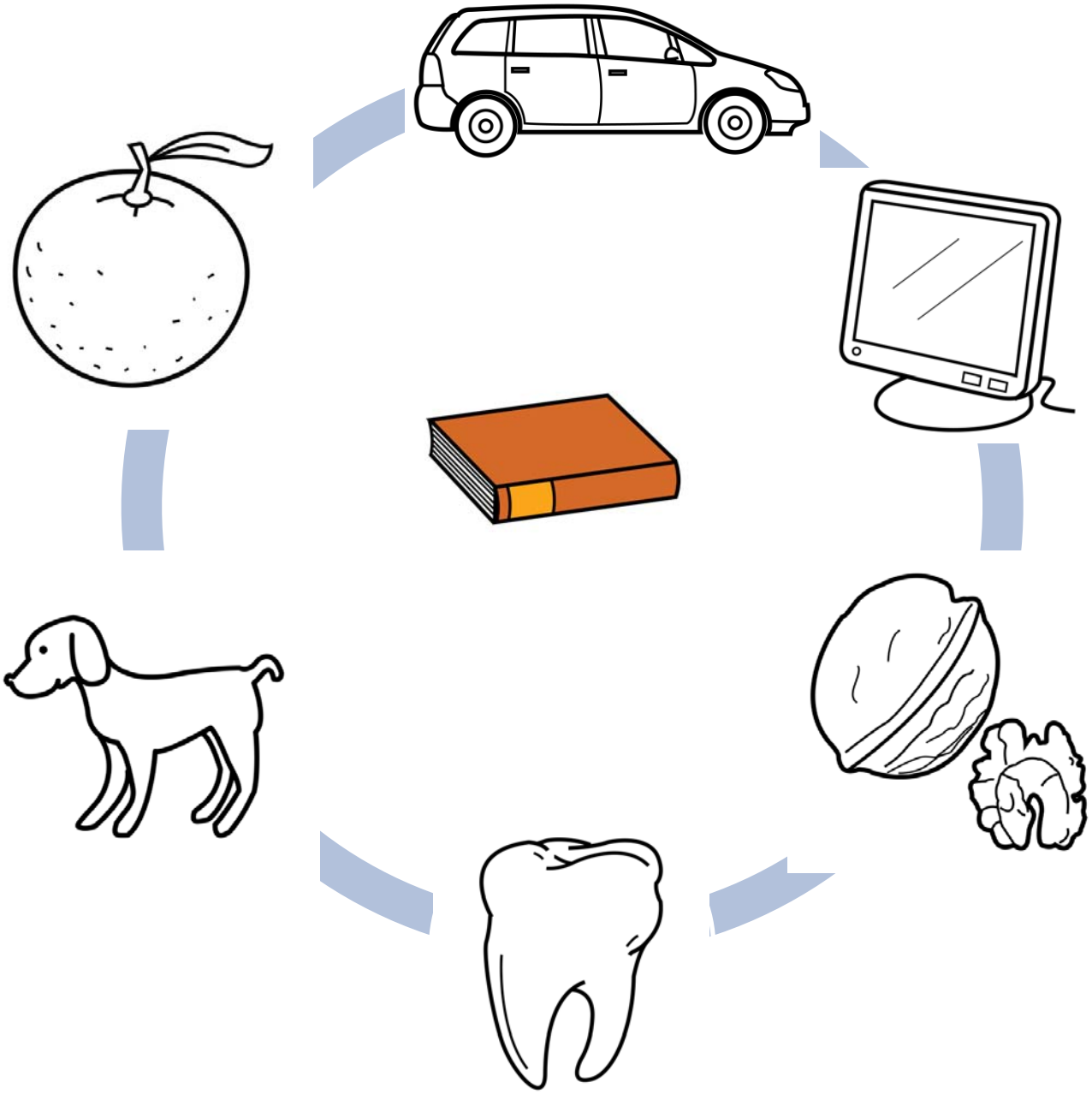

Anota aquí los objetos que has pintado

.....

.....

# MEDIDAS DE LONGITUD EL KILÓMETRO

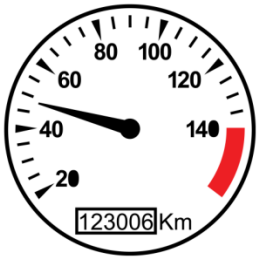


Con el cuentakilómetros medimos los KILÓMETROS, se escribe Km y son distancias muy largas.

Para poder recorrer muchos Kilómetros necesitamos utilizar medios de transporte.

- Con la 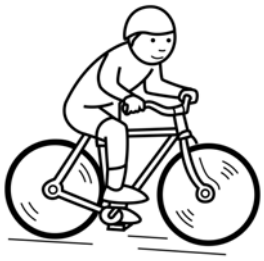 ..... recorro pocos Km.

- Con el 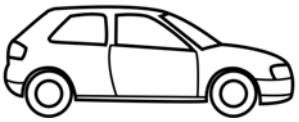 ..... recorro muchos Km.

- Con el 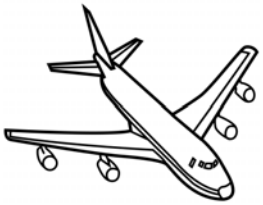 ..... recorro muchísimos Km.

Pinta el medio de transporte que utilizarías para ir a:

EL COLEGIO

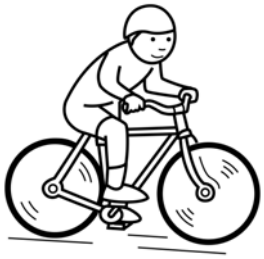
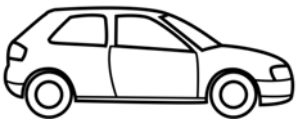
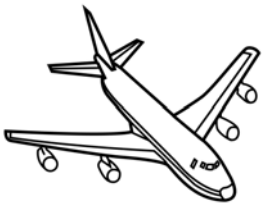

CASA DE LOS ABUELOS

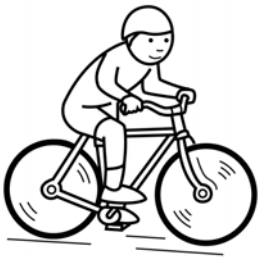
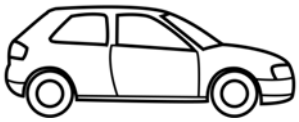
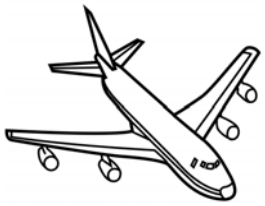

UN PASEO POR EL PARQUE

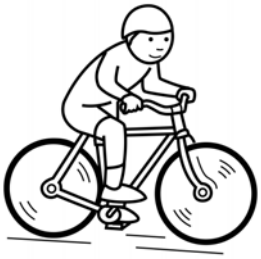
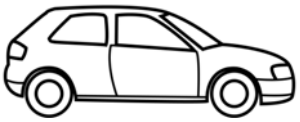
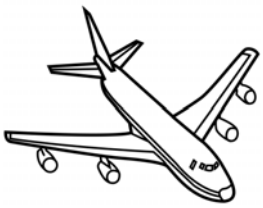

DISNEYLAND PARIS

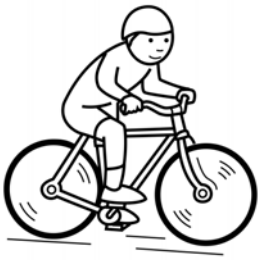
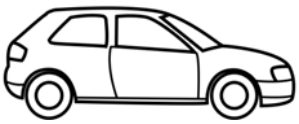
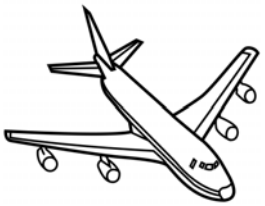

LA PLAYA

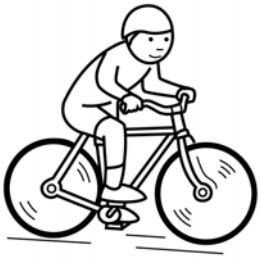
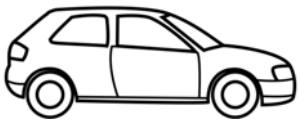
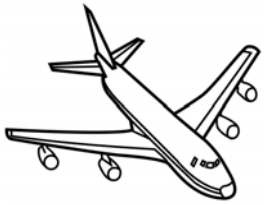