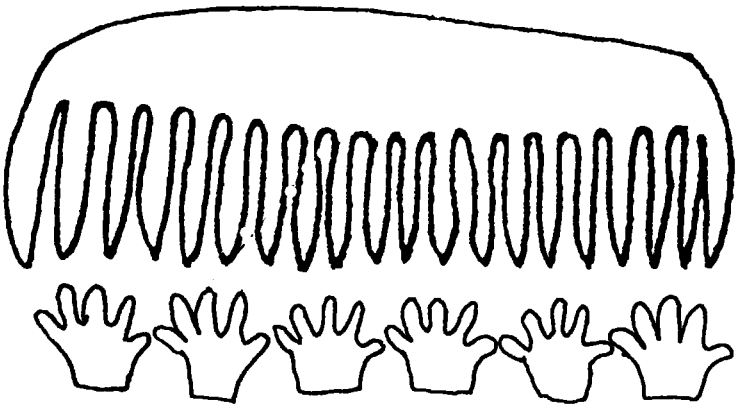

El peine mide ☐ palmos

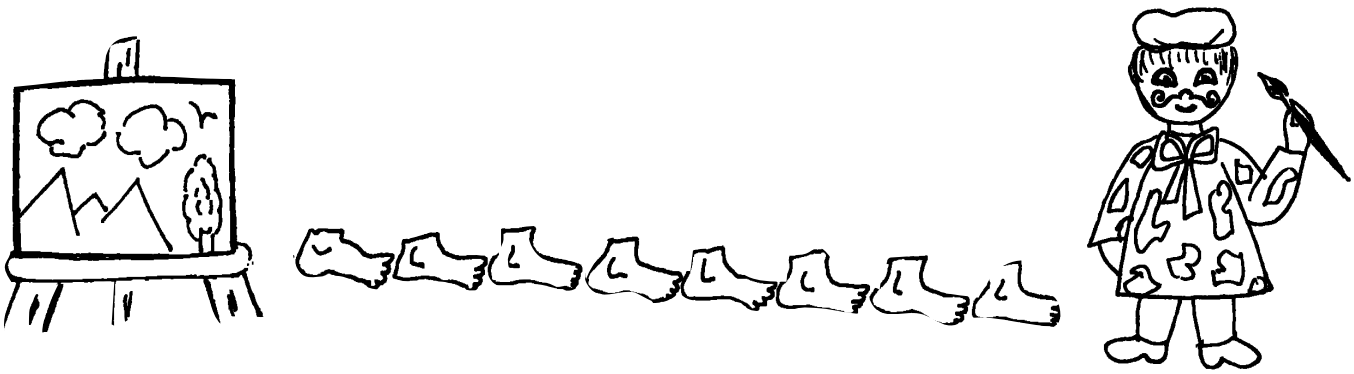

*La mesa mide ☐ palmos de largo y ☐ de ancho.

La distancia entre el cuadro y el pintor es de ☐ pies

*La clase mide ☐ pies de largo y ☐ de ancho.

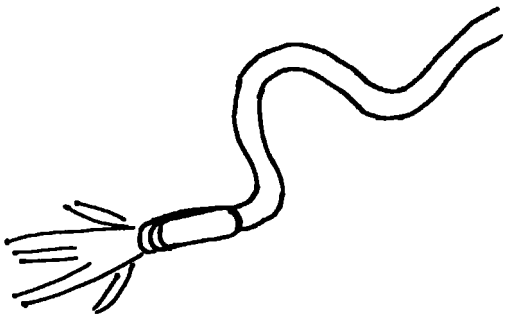

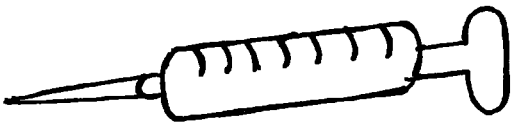

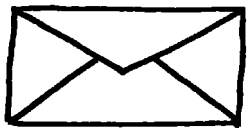

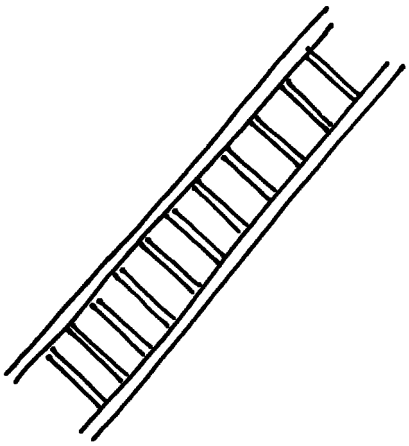

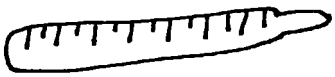

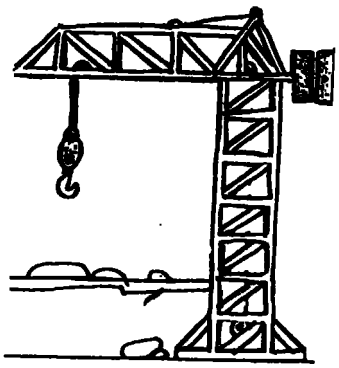

Rodea en rojo los objetos que se miden en cm y en azul los que se miden en m

Mide con tu regla:

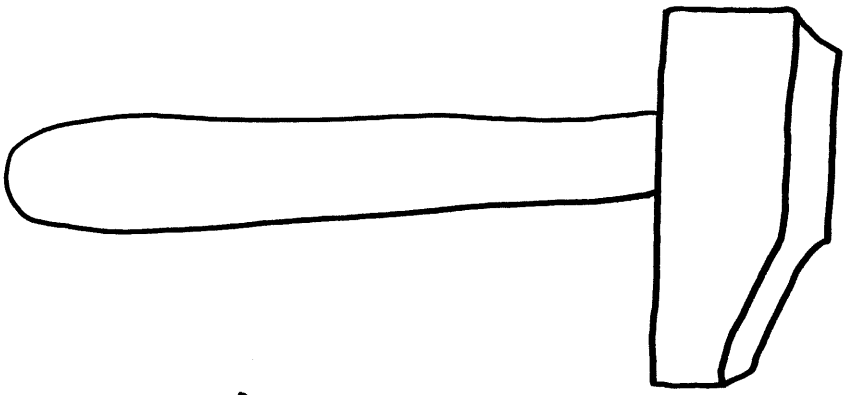

El martillo mide ☐ centímetros

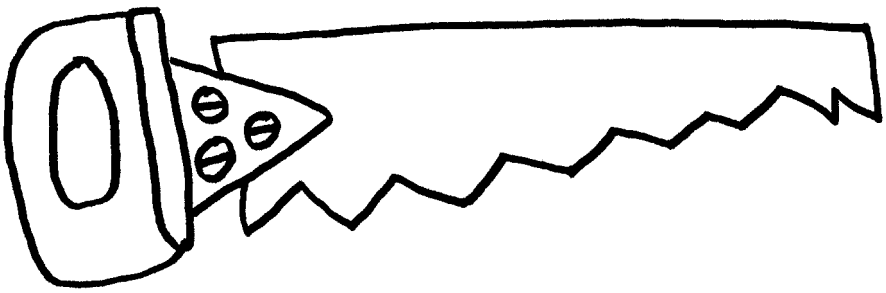

El sierra mide ☐ centímetros

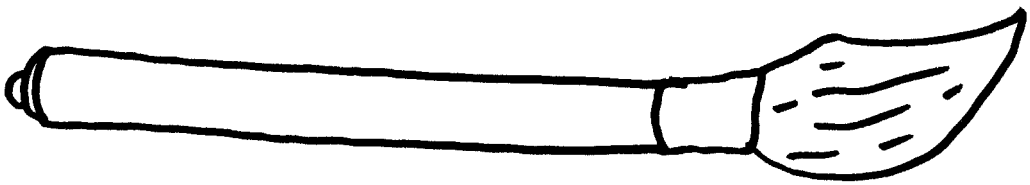

El pincel mide ☐ centímetros